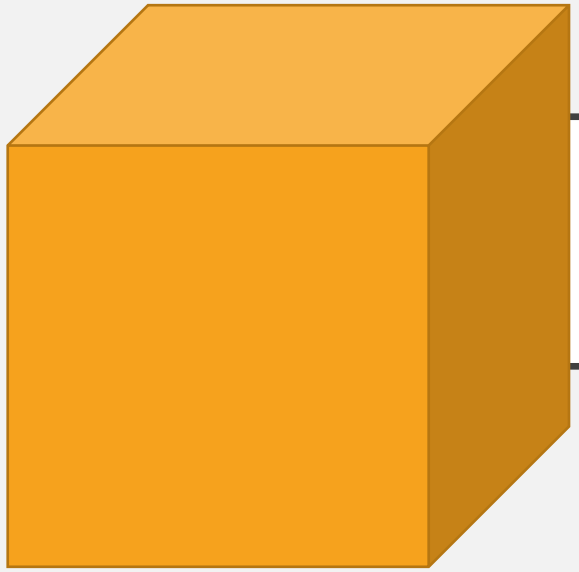

KAJ SO TO?

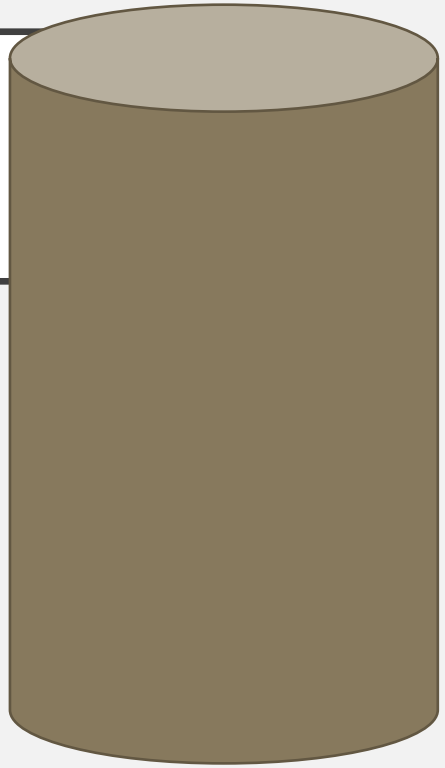

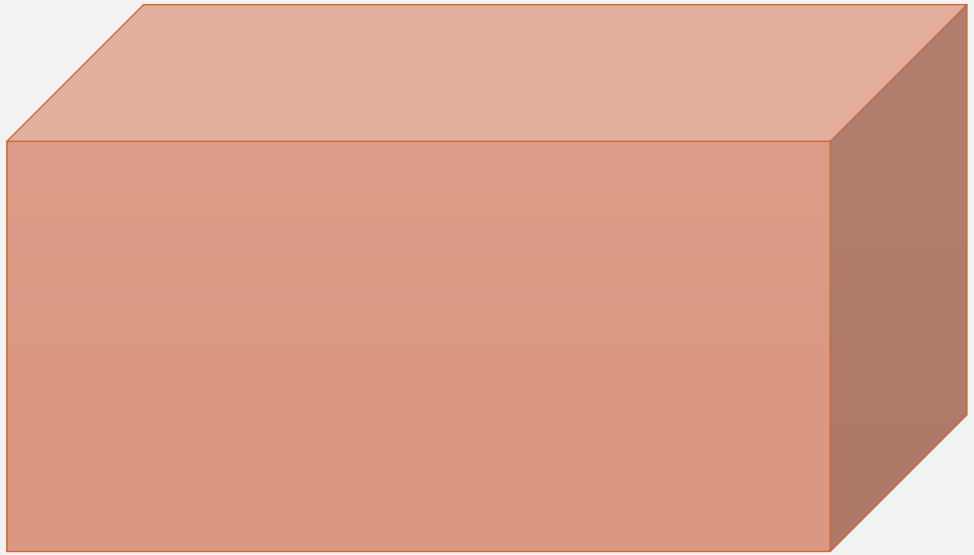

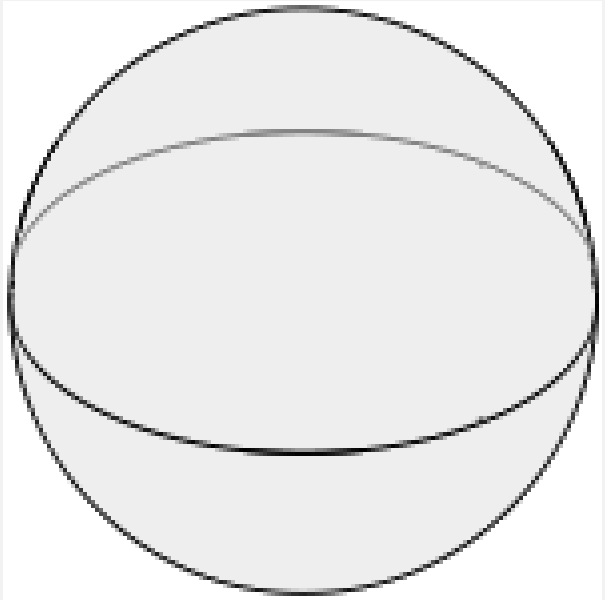

TELESA

Vanja Resnik

POIŠČI PREDMETE, KI SO V OBLIKI KOCKE, KVADRA, VALJA IN KROGLE.

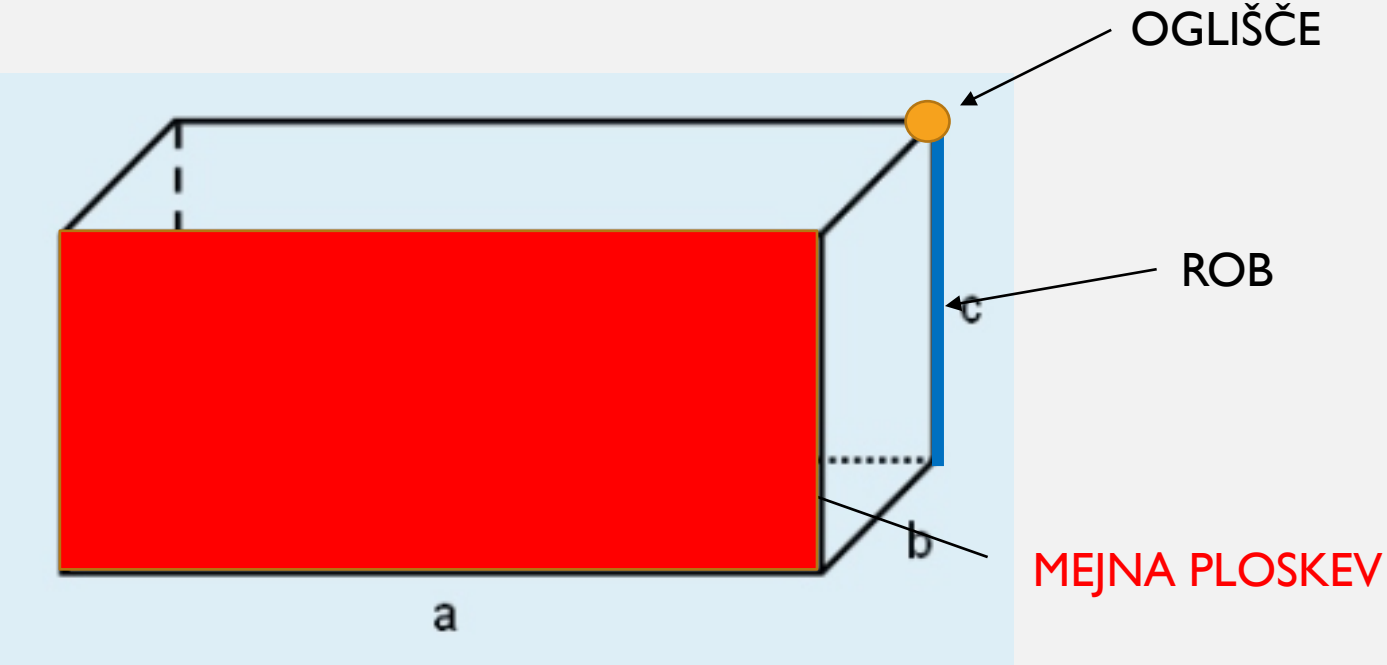

- Imaš 2 minuti časa. ☺

- Kaj si našel?

OGLIŠČE
ROB
c
b
a
MEJNA PLOSKEV

KOCKA

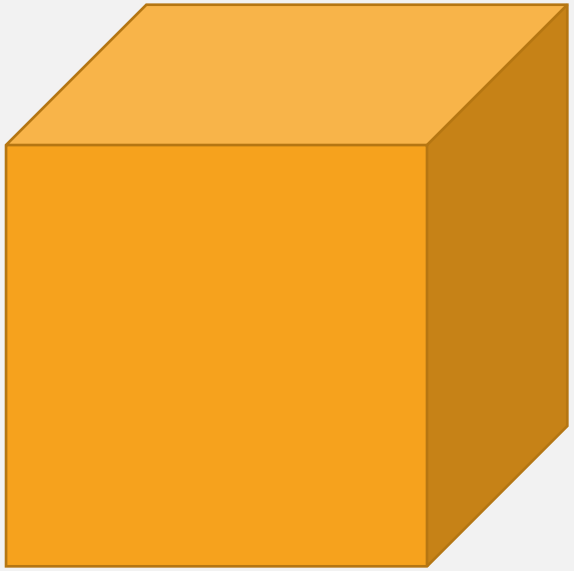

ŠTEVILO MEJNIH PLOSKEV	
ŠTEVILO ROBOV	
ŠTEVILO OGLIŠČ	

KVADER

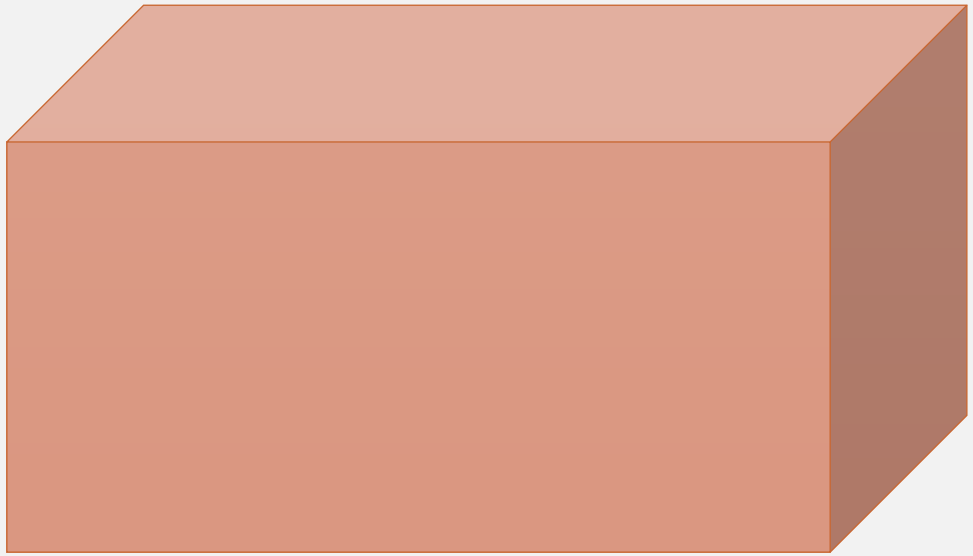

ŠTEVILO MEJNIH PLOSKEV	
ŠTEVILO ROBOV	
ŠTEVILO OGLIŠČ	

KOCKA IN KVADER IMATA ENAKO ŠTEVILO ROBOV, MEJNIH PLOSKEV IN OGLIŠČ, LE DA SO PRI KOCKI VSE MEJNE PLOSKVE MED SEBOJ SKLADNE.

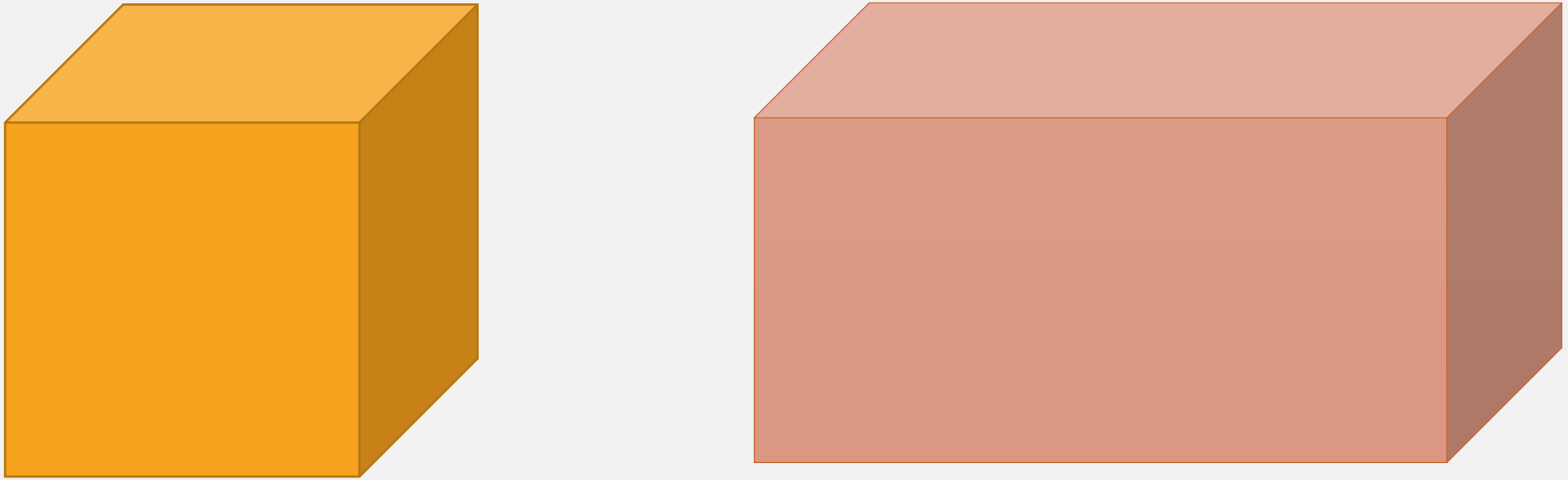

VALJ

- Ima dve osnovni ploskvi – dva kroga in plašč – 3 mejne ploskve
- Koliko ima robov? DVA.

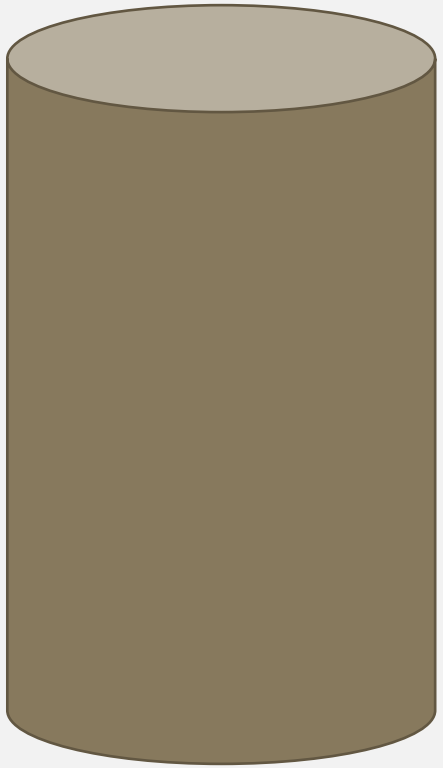

KROGLA

- Krogla ima oblo ali sfero – ima eno mejno ploskev.
- Nima oglišč in robov.

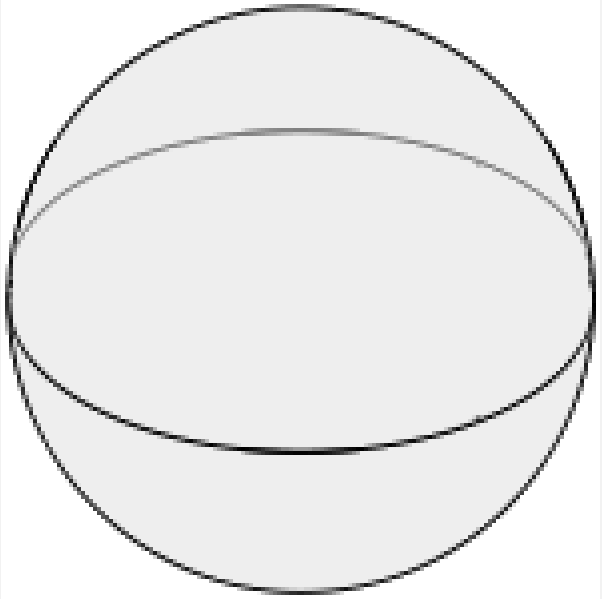

STOŽEC

- Ima eno osnovno ploskev – krog, plašč in vrh.

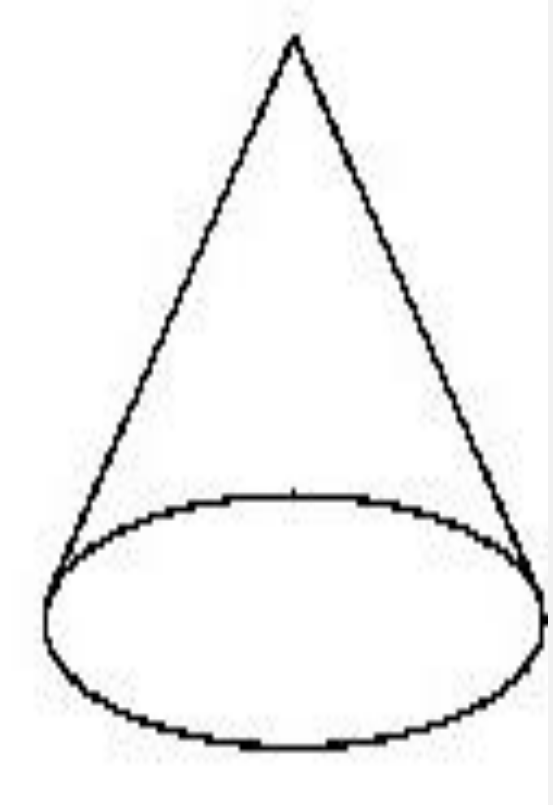

- Na kateri predmet te spominja stožec?

„DOMAČA NALOGA“

- Reši naloge v delovnem zvezku na straneh 99 in 100.